Фамилия, имя ребёнка _____

Уважаемые педагоги и наблюдатели!

Для работы понадобятся: цветные карандаши красного и синего цвета, простой карандаш. Время выполнения задания 30 минут. После 15 минут выполнения задания рекомендуется провести с ребёнком динамическую паузу.

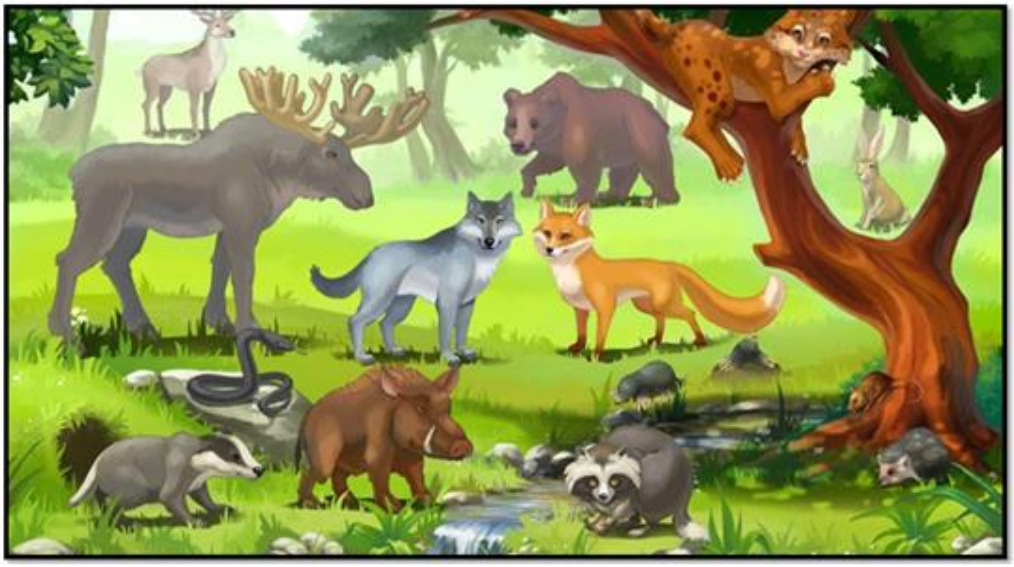

1 задание. Сколько всего животных ты видишь на лесной полянке?

А) 7 Б) 10 В) 15 Г) 18

2 задание. Реши примеры и запиши решение в клеточке

2 + 2 + 3 = ☐

7 – 2 + 4 = ☐

6 + 3 – 4 = ☐

10 – 5 – 4 = ☐

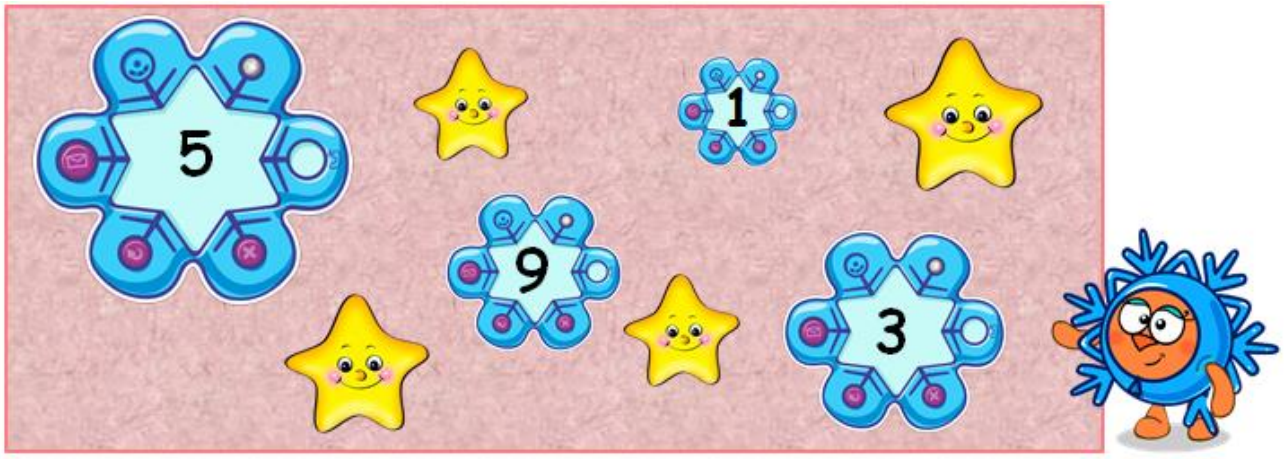

3 задание. Расположи снежинки от самой маленькой к самой большой.

А) 5391 Б) 1935 В) 1395 Г) 3951

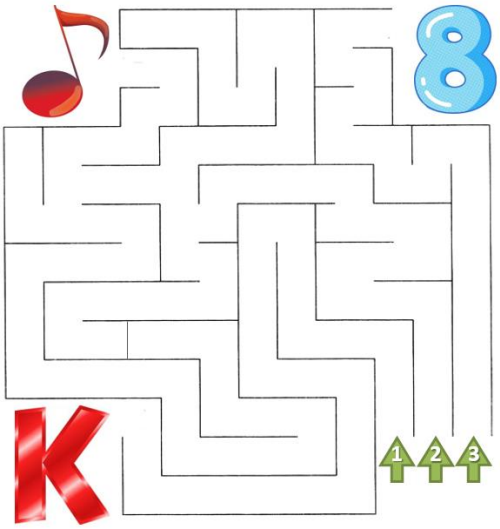

4 задание. По какому пути нужно пойти, чтобы добраться до ноты?

А) 1 Б) 2 В) 3 Г) 1;2;3.

5 задание. Соедини одинаковое по количеству.

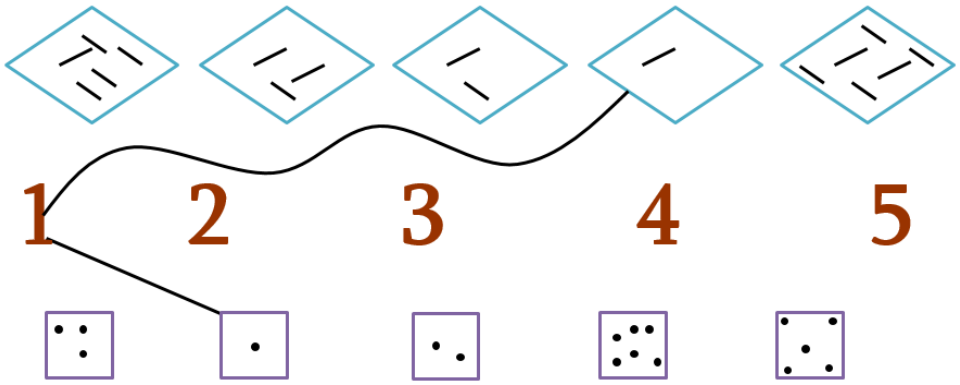

6 задание. Запиши в круге, сколько времени показывают часы

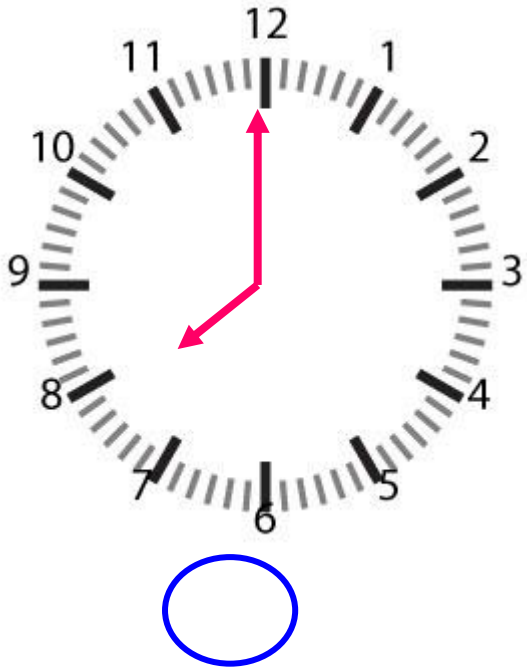
12
1
2
3
4
5
6
7
8
9
10
11

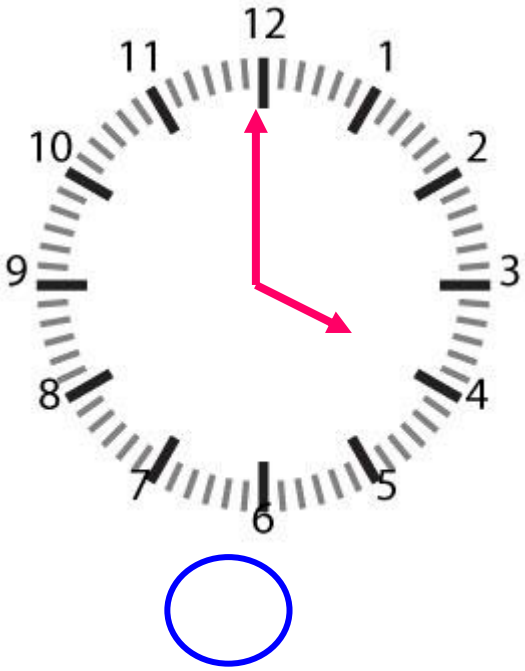
12
1
2
3
4
5
6
7
8
9
10
11

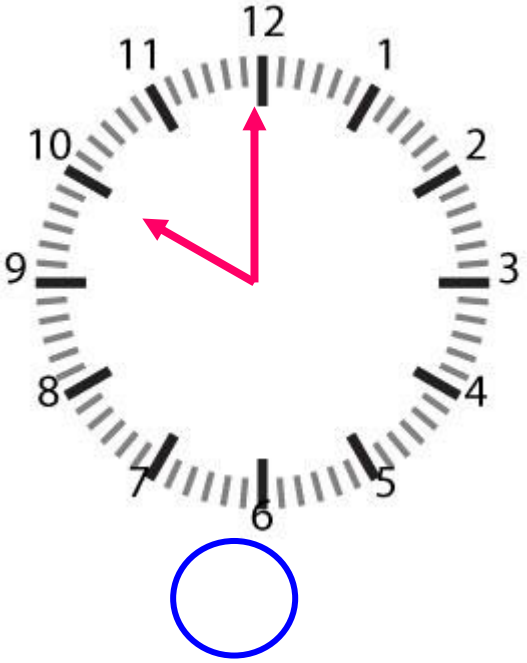
12
1
2
3
4
5
6
7
8
9
10
11

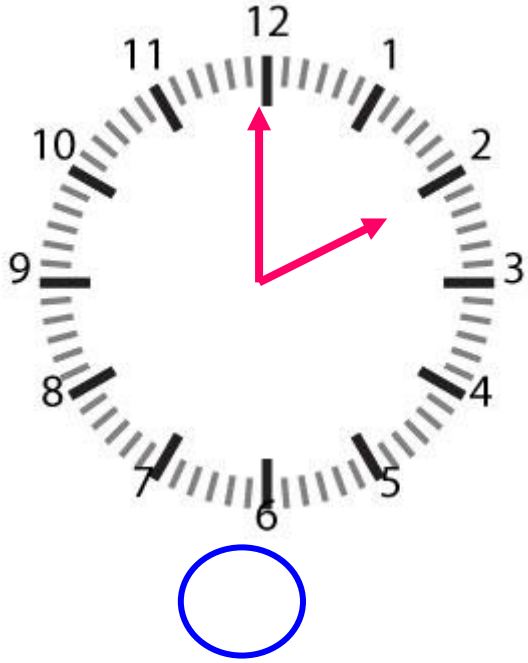
12
1
2
3
4
5
6
7
8
9
10
11

7 задание. У каждого цветка раскрась три лепестка так, чтобы сумма цифр на них была равна числу в серединке

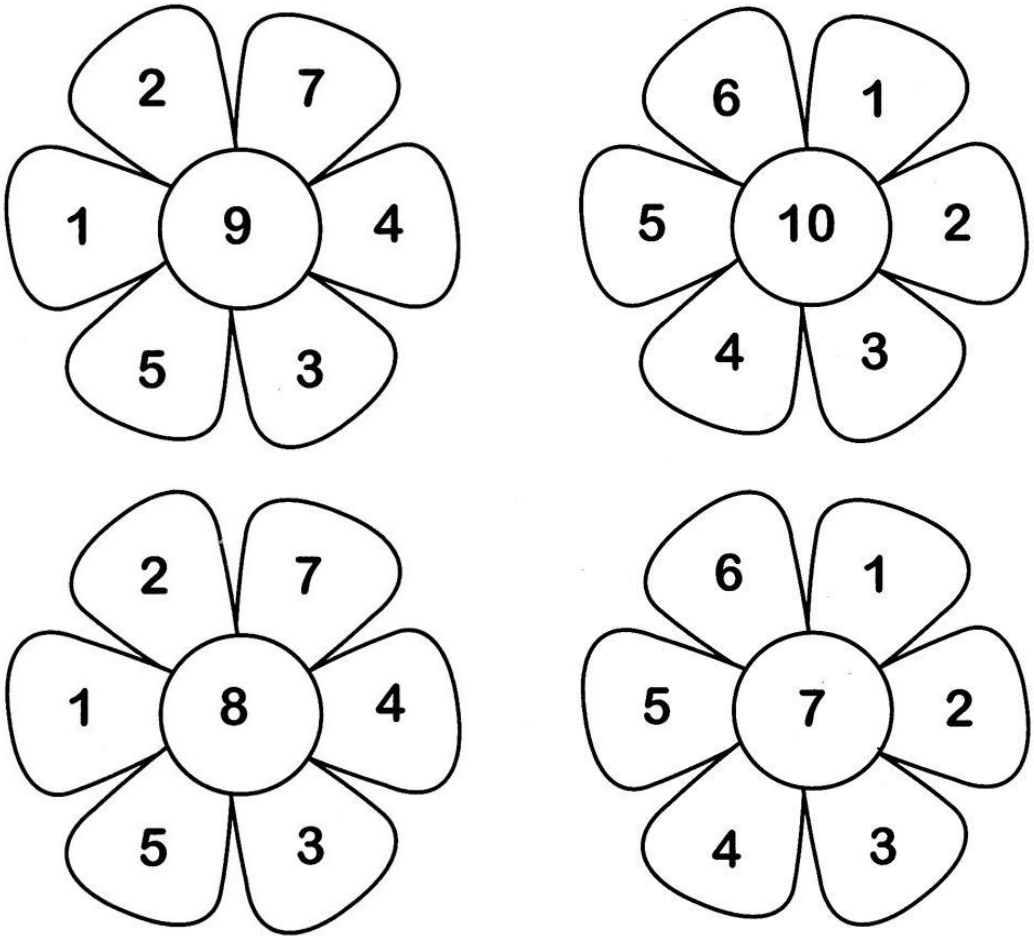

8 задание. Сколько ушей у четырех малышей?

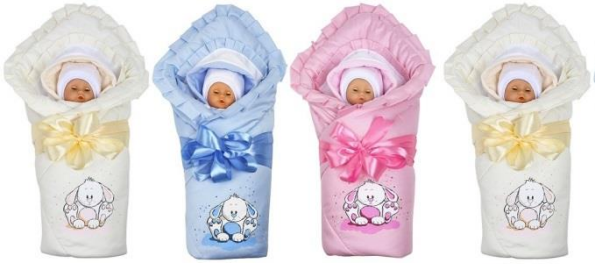

_____

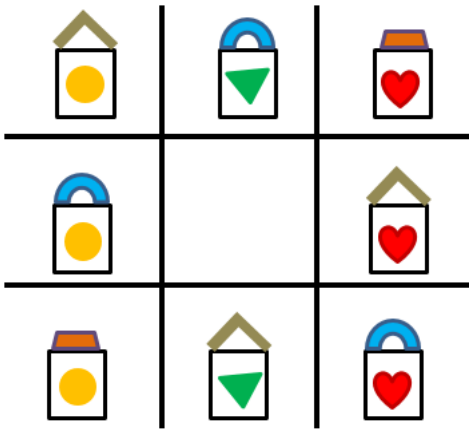

9 задание. Что должно стоять в пустой клетке?

А) 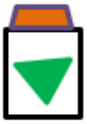 Б) 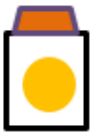 В) 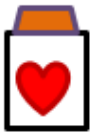 Г) 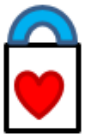

8 задание. Сколько зайцев за забором?

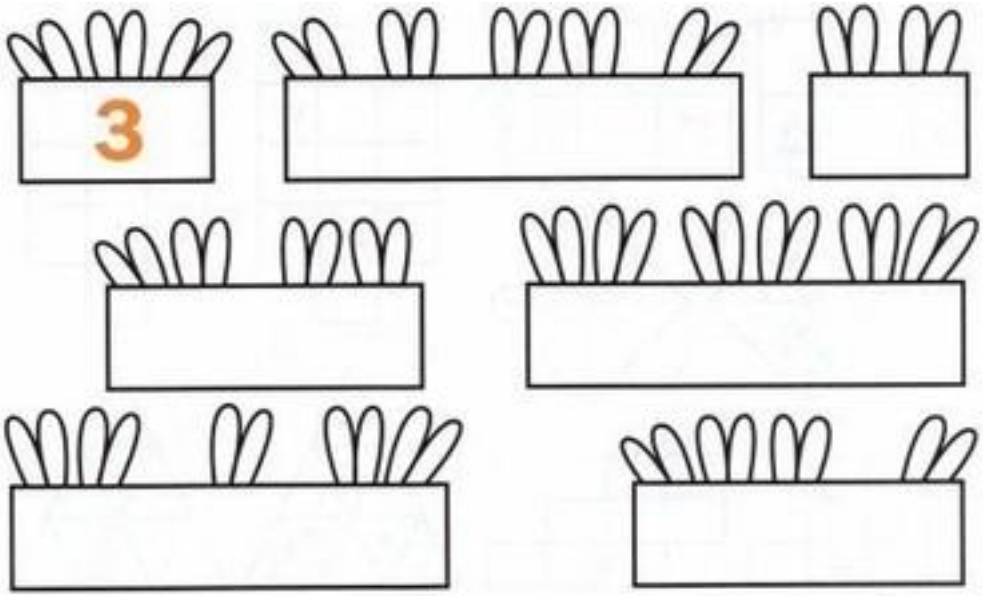

10 задание. Допиши числа соседи

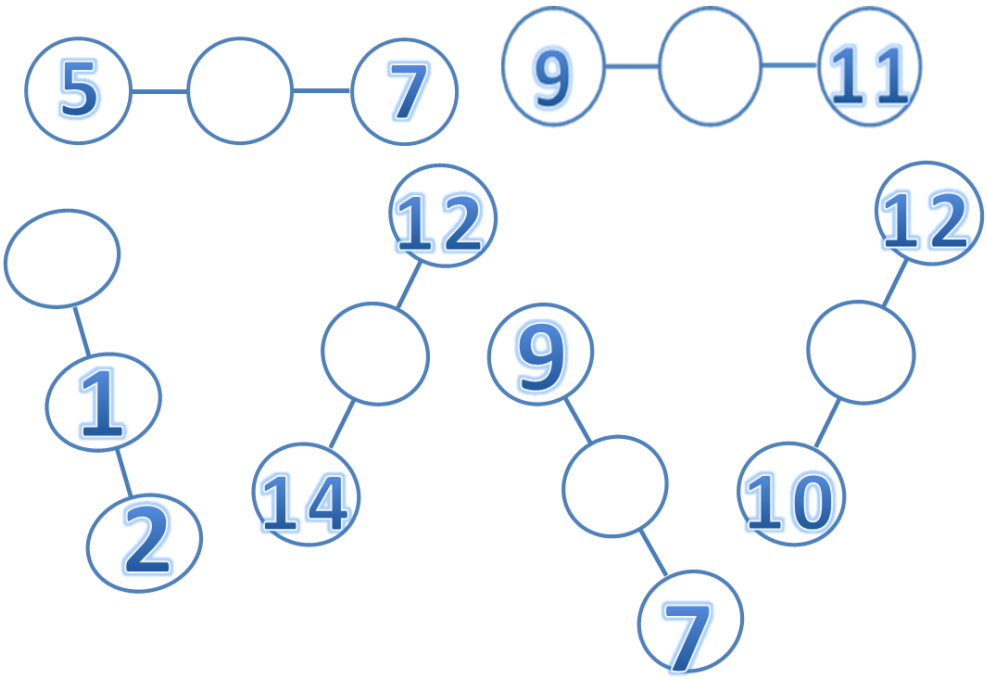